Edukacja polonistyczna

KARTA: .....

Z KLASY: .....

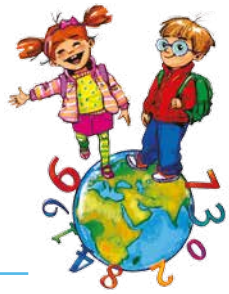

Podniebne podróże

1

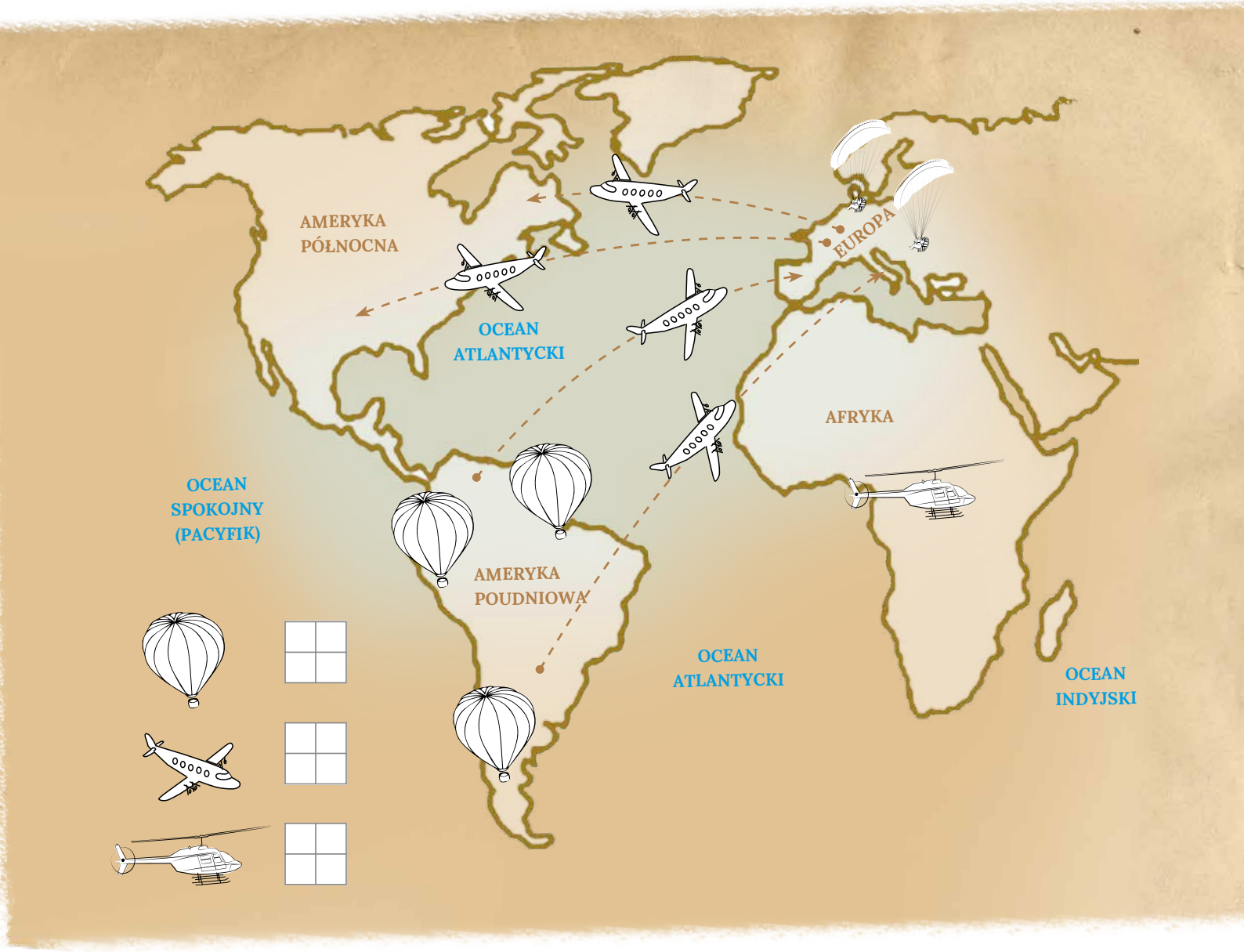

Policz wszystkie pojazdy służące do latania widoczne na obrazku. Wpisz odpowiednie cyfry.

2 Podkreśl na obrazku z zadania 1 wszystkie litery **A**, **a**, **o**, **O**, **m**, **d**.

KAPITAŁ LUDZKI NARODOWA STRATEGIA SPÓJNOŚCI
ORE Ośrodek Rozwoju Edukacji
AGA PRESS www.aga-press.pl
UNIA EUROPEJSKA EUROPEJSKI FUNDUSZ SPOŁECZNY
Projekt współfinansowany ze środków Unii Europejskiej w ramach Europejskiego Funduszu Społecznego
Publikacja bezpłatna

Edukacja polonistyczna abc

KARTA: .....

Z KLASY: .....

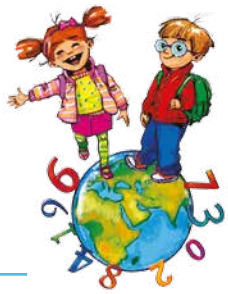

3 Przeczytaj sylaby.

mo am ma am mo am ma

do od da ad do od da ad

4 Przepisz wyrazy.

Mama Adam Ada dom

5

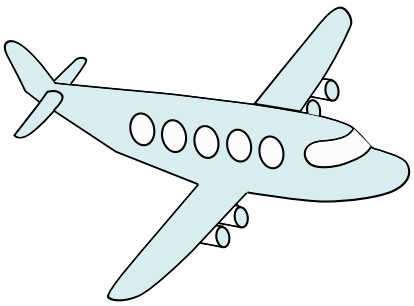

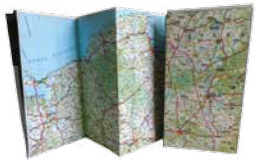

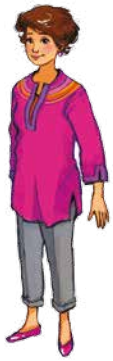

Narysuj pod obrazkami tyle kółek, ile głosek jest w nazwach obiektów pokazanych na rysunkach. Następnie zamaluj na niebiesko kółko odpowiadające głosce **m**. Podziel nazwy na sylaby.

Publikacja bezpłatna

KAPITAŁ LUDZKI NARODOWA STRATEGIA SPÓJNOŚCI

ORE Ośrodek Rozwoju Edukacji

AGA PRESS www.aga-press.pl

UNIA EUROPEJSKA EUROPEJSKI FUNDUSZ SPOŁECZNY

Projekt współfinansowany ze środków Unii Europejskiej w ramach Europejskiego Funduszu Społecznego

Edukacja matematyczna 123

KARTA: .....

Z KLASY: .....

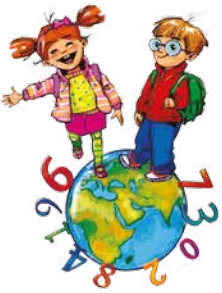

Podniebne podróże

1

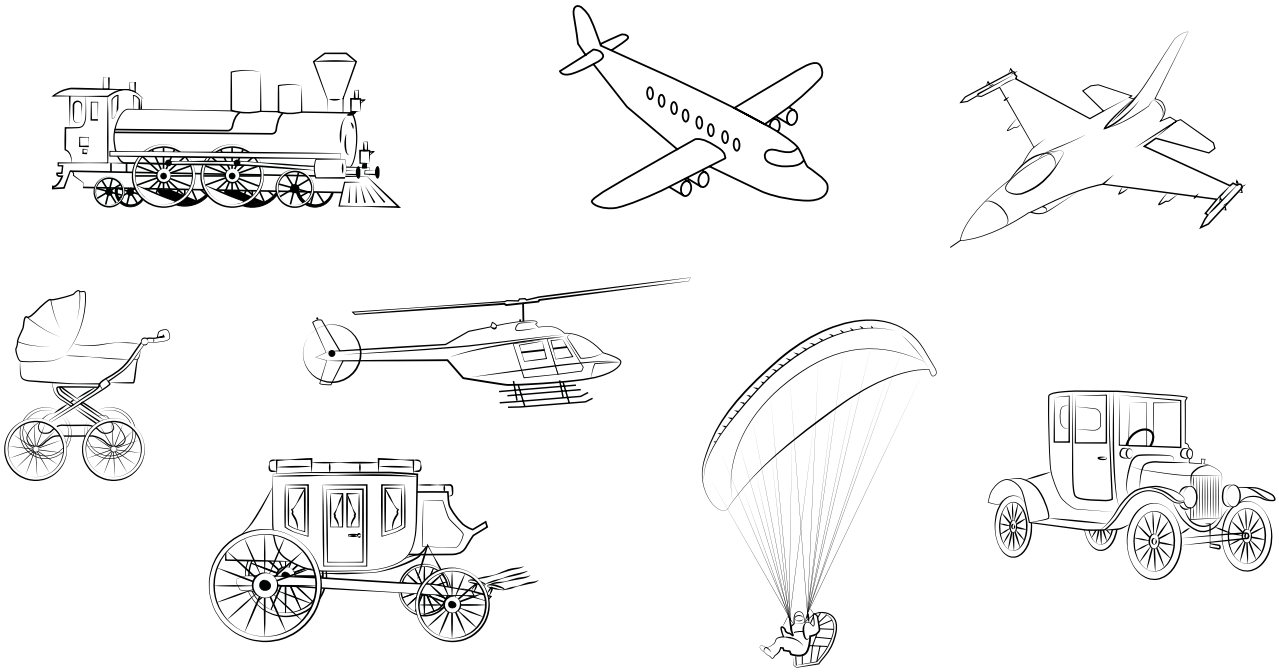

Otocz pętlą pojazdy służące do latania. Policz, ile ich jest.

2

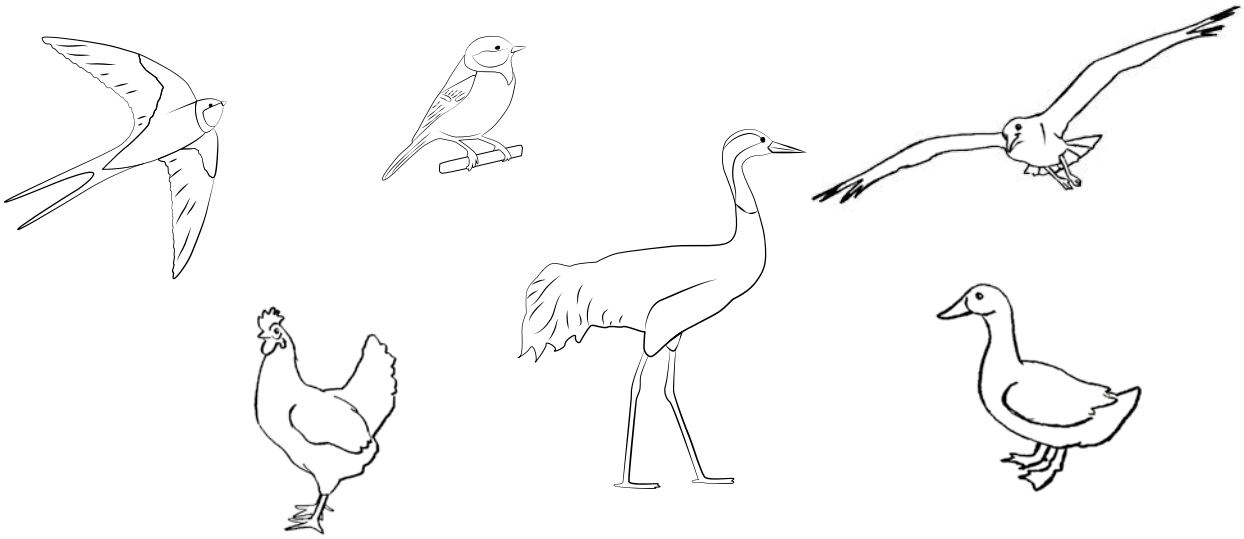

Połącz strzałkami ptaki, które potrafią dobrze latać. Policz, ile ich jest.

KAPITAŁ LUDZKI NARODOWA STRATEGIA SPÓJNOŚCI
ORE Ośrodek Rozwoju Edukacji
AGA PRESS www.aga-press.pl
UNIA EUROPEJSKA EUROPEJSKI FUNDUSZ SPOŁECZNY
Projekt współfinansowany ze środków Unii Europejskiej w ramach Europejskiego Funduszu Społecznego

Publikacja bezpłatna

Edukacja matematyczna 123

KARTA: .....

Z KLASY: .....

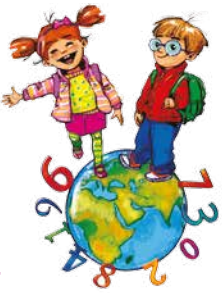

3 Odrysuj swoją dłoń i pokoloruj ją.

4

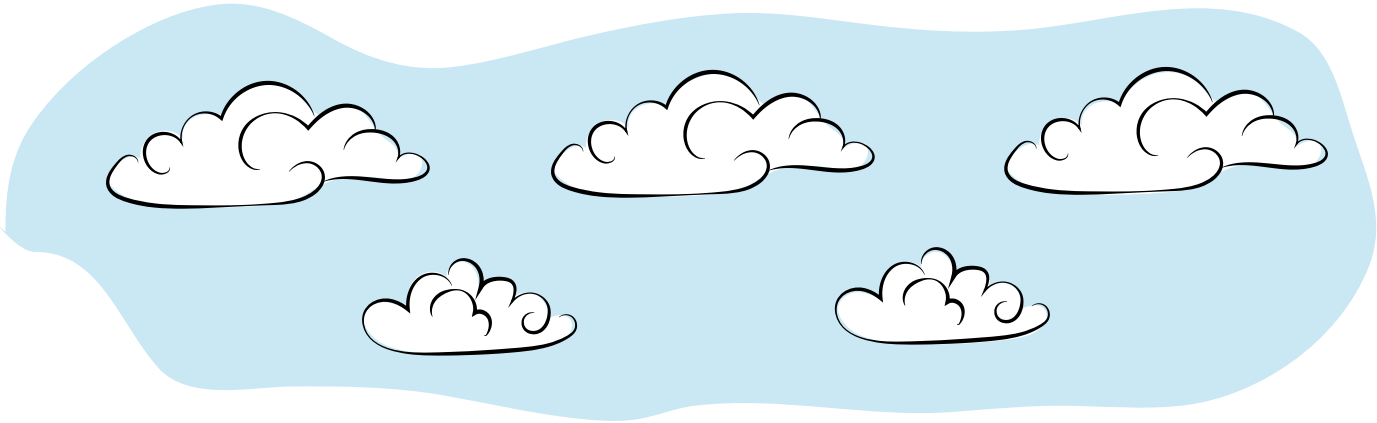

Policz chmurki. Narysuj gwiazdkę nad każdą z nich.

Publikacja bezpłatna

KAPITAŁ LUDZKI NARODOWA STRATEGIA SPÓJNOŚCI

ORE Ośrodek Rozwoju Edukacji

AGA PRESS www.aga-press.pl

UNIA EUROPEJSKA EUROPEJSKI FUNDUSZ SPOŁECZNY

Projekt współfinansowany ze środków Unii Europejskiej w ramach Europejskiego Funduszu Społecznego

Edukacja matematyczna 123

KARTA: .....

Z KLASY: .....

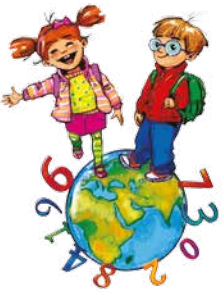

5

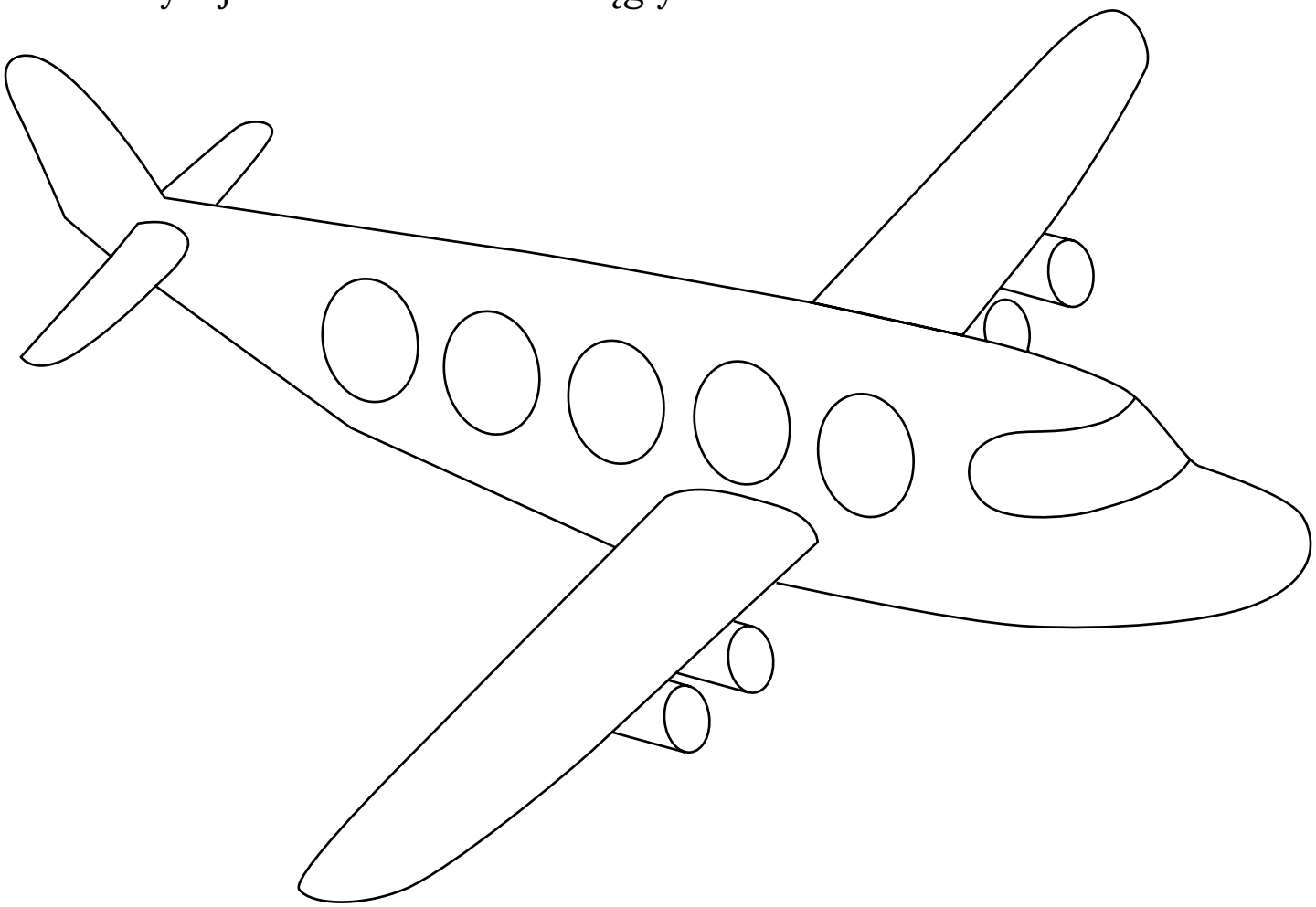

Wykonaj polecenia.

- Policz, ile okien ma samolot.
- Narysuj pilota w pierwszym oknie.
- Narysuj siebie w piątym okrągłym oknie.
- Narysuj misia w trzecim okrągłym oknie.

6 Jaś i tata byli na pokazie lotniczym. Tata naliczył dziewięć samolotów, a Jaś o pięć mniej. Ile samolotów widział Jaś? Możesz to policzyć na palcach.

KAPITAŁ LUDZKI NARODOWA STRATEGIA SPÓJNOŚCI
ORE Ośrodek Rozwoju Edukacji
AGA PRESS www.aga-press.pl
UNIA EUROPEJSKA EUROPEJSKI FUNDUSZ SPOŁECZNY
Projekt współfinansowany ze środków Unii Europejskiej w ramach Europejskiego Funduszu Społecznego

Publikacja bezpłatna

Wychowanie fizyczne

KARTA: .....

Z KLASY: .....

Podniebne podróże

1

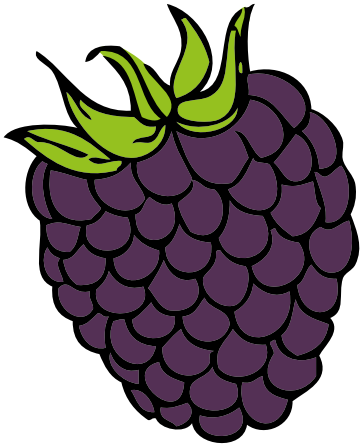

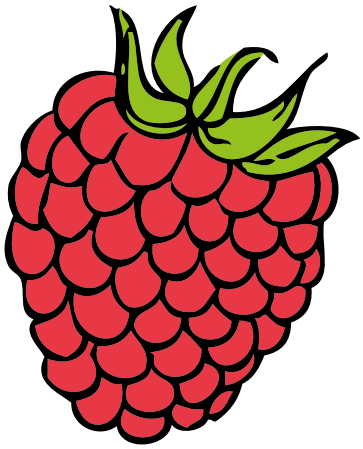

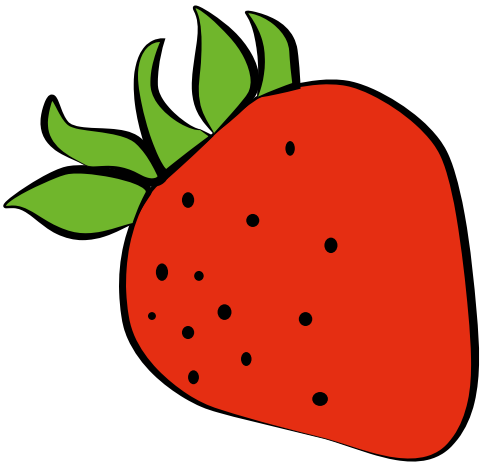

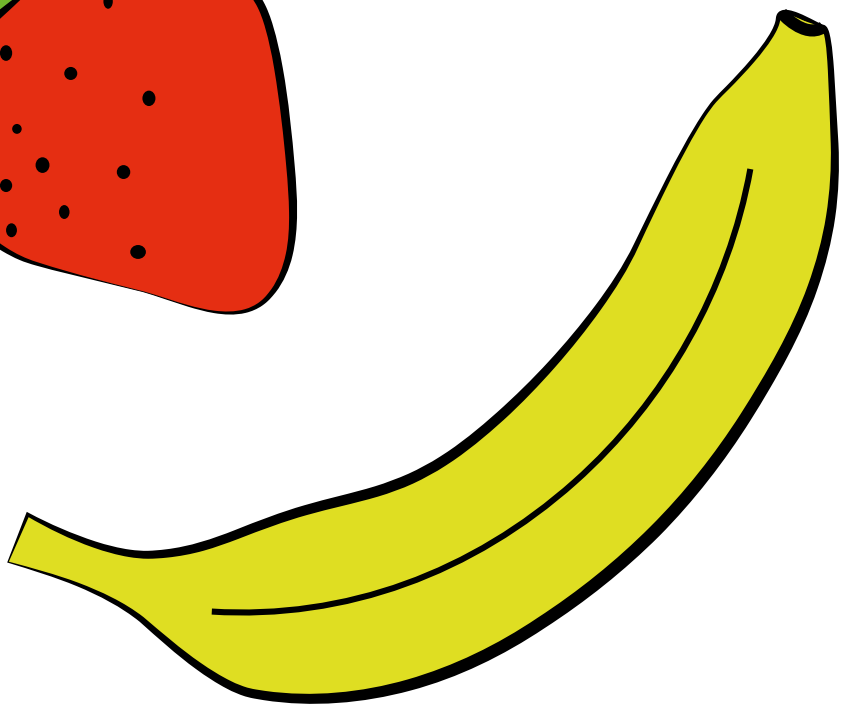

Wytnij rysunki przedstawiające owoce.

Publikacja bezpłatna

KAPITAŁ LUDZKI NARODOWA STRATEGIA SPÓJNOŚCI

ORE Ośrodek Rozwoju Edukacji

AGA PRESS www.aga-press.pl

UNIA EUROPEJSKA EUROPEJSKI FUNDUSZ SPOŁECZNY

Projekt współfinansowany ze środków Unii Europejskiej w ramach Europejskiego Funduszu Społecznego

Praca domowa

KARTA: .....

Z KLASY: .....

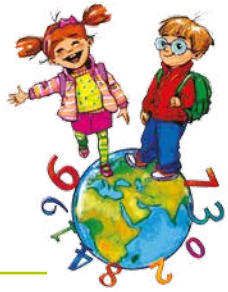

1

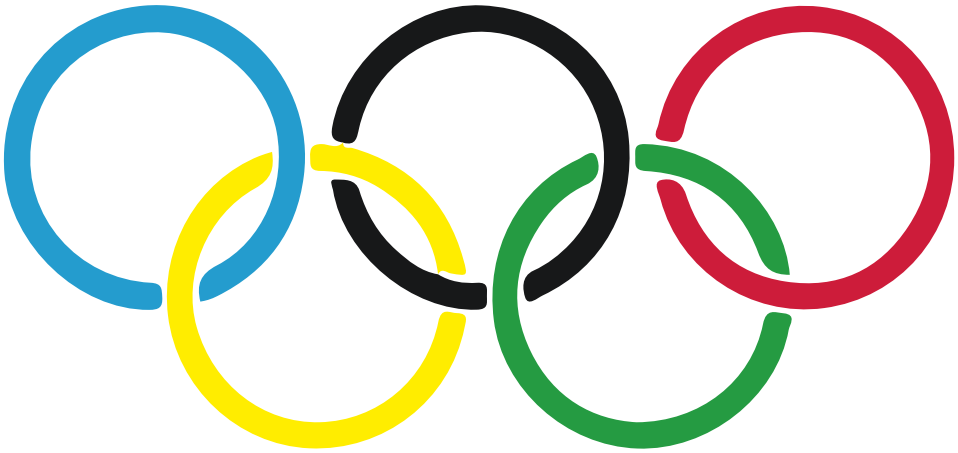

Narysuj w pętli tyle kwadratów, ile kółek jest na rysunku.

2 Napisz wyrazy po śladzie.

moda dama mama

KAPITAŁ LUDZKI
NARODOWA STRATEGIA SPÓJNOŚCI
ORE Ośrodek Rozwoju Edukacji
AGA PRESS www.aga-press.pl
UNIA EUROPEJSKA
EUROPEJSKI FUNDUSZ SPOŁECZNY
Projekt współfinansowany ze środków Unii Europejskiej w ramach Europejskiego Funduszu Społecznego

Publikacja bezpłatna