Scenariusz zajęć nr 29.

Karta pracy nr 2.

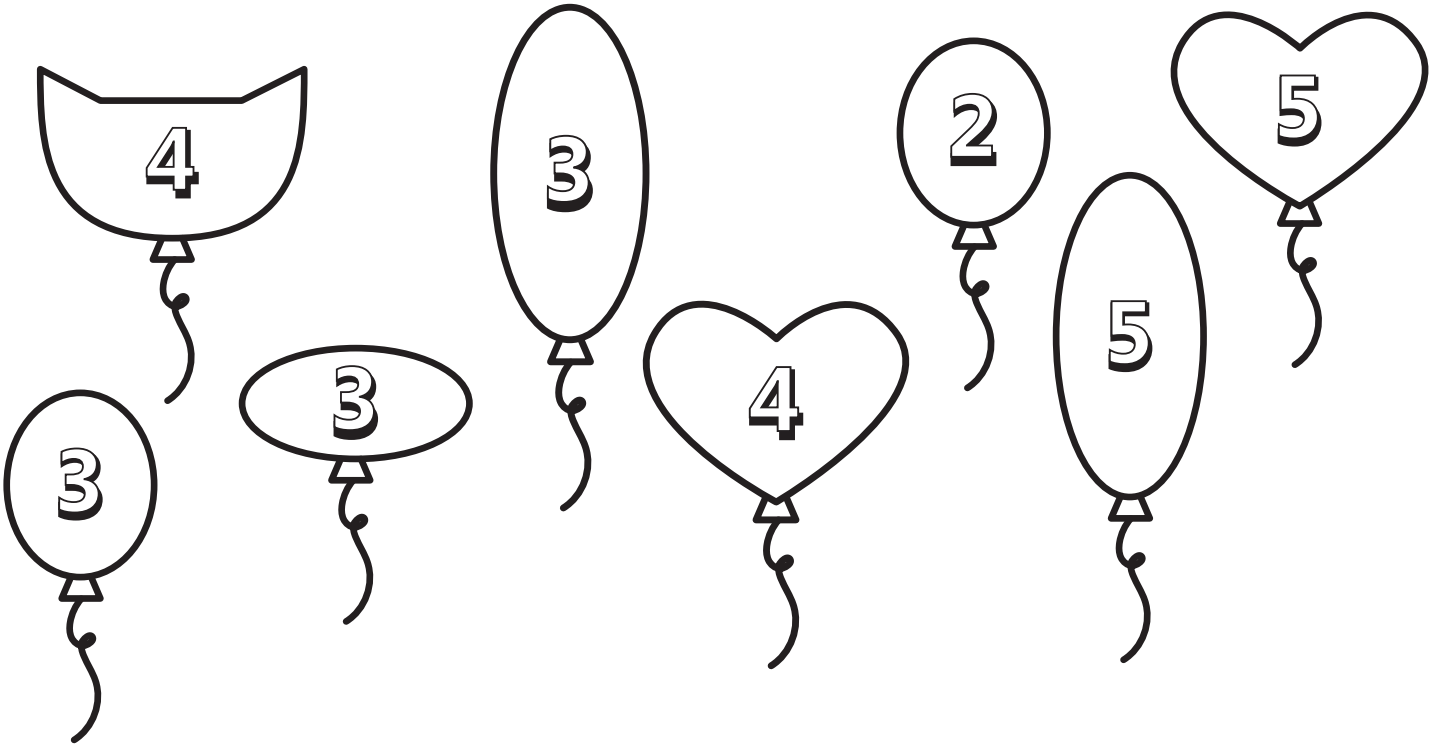

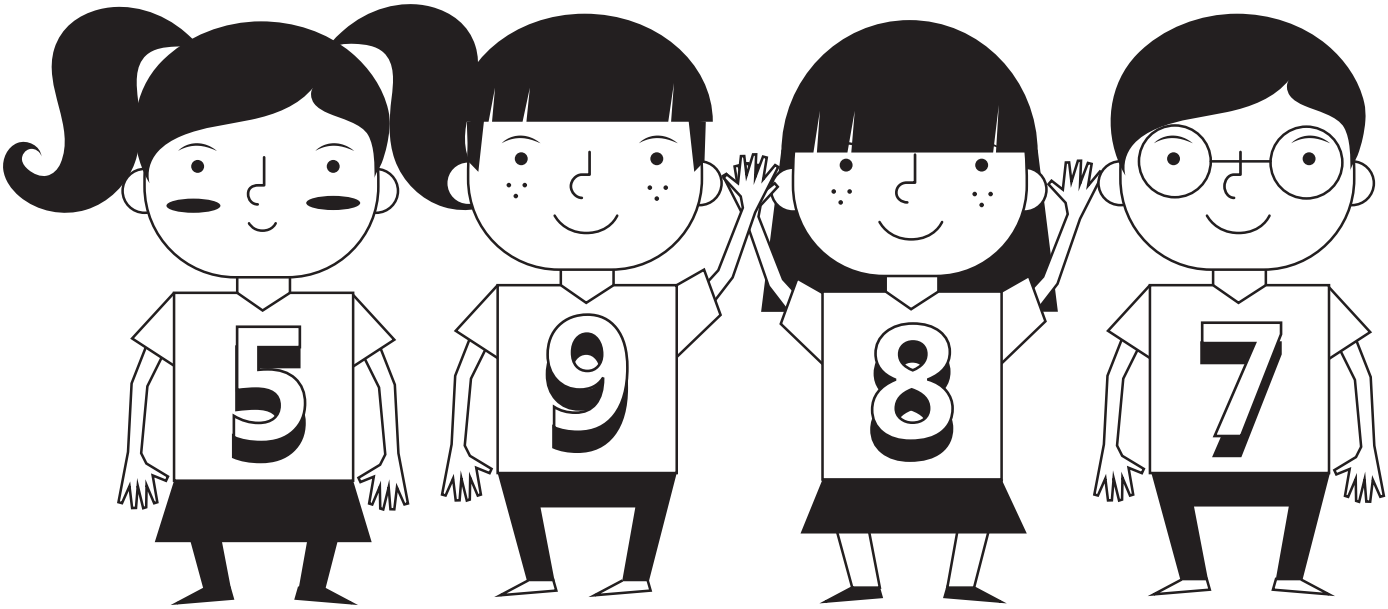

Polecenie 1: Z jakich liczb składają się inne liczby? Połącz balony z dziećmi tak, aby liczby na balonach po dodaniu tworzyły liczbę na koszulce dziecka.

Polecenie 2:

Otocz pętlą odpowiednie kostki. Dopasuj kostki domina. Odczytaj i zapisz zdanie.

Liczba **5** to**:**

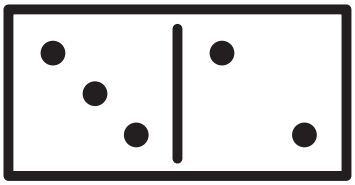

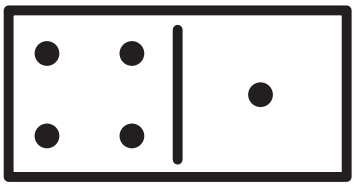

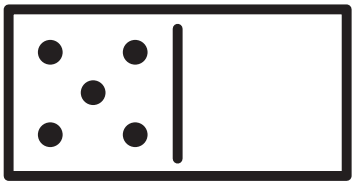

Liczba **7** to**:**

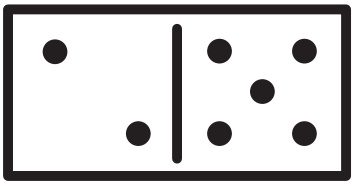

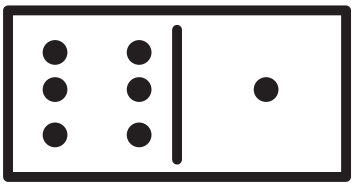

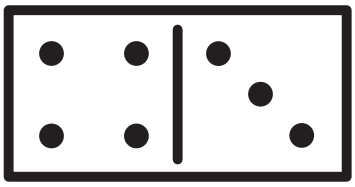

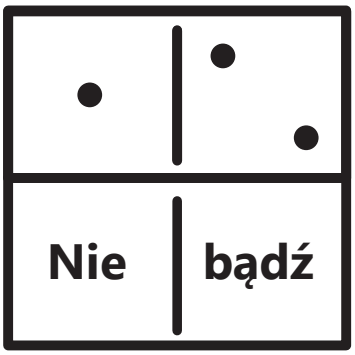

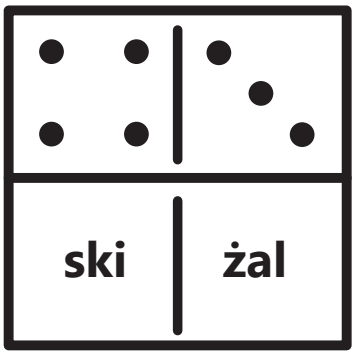

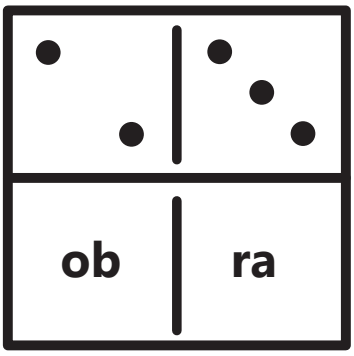

Hasło:

Polecenie 3:

Oblicz działania.

6 + 5 = 6 + 4 + ☐ = 10 + ☐ = ☐

6 + 8 = 6 + 4 + ☐ = ☐

7 + 7 = 7 + ☐ + ☐ = ☐

9 + 6 = 9 + ☐ + ☐ = ☐