Scenariusz nr 58

Karta pracy 1

1.

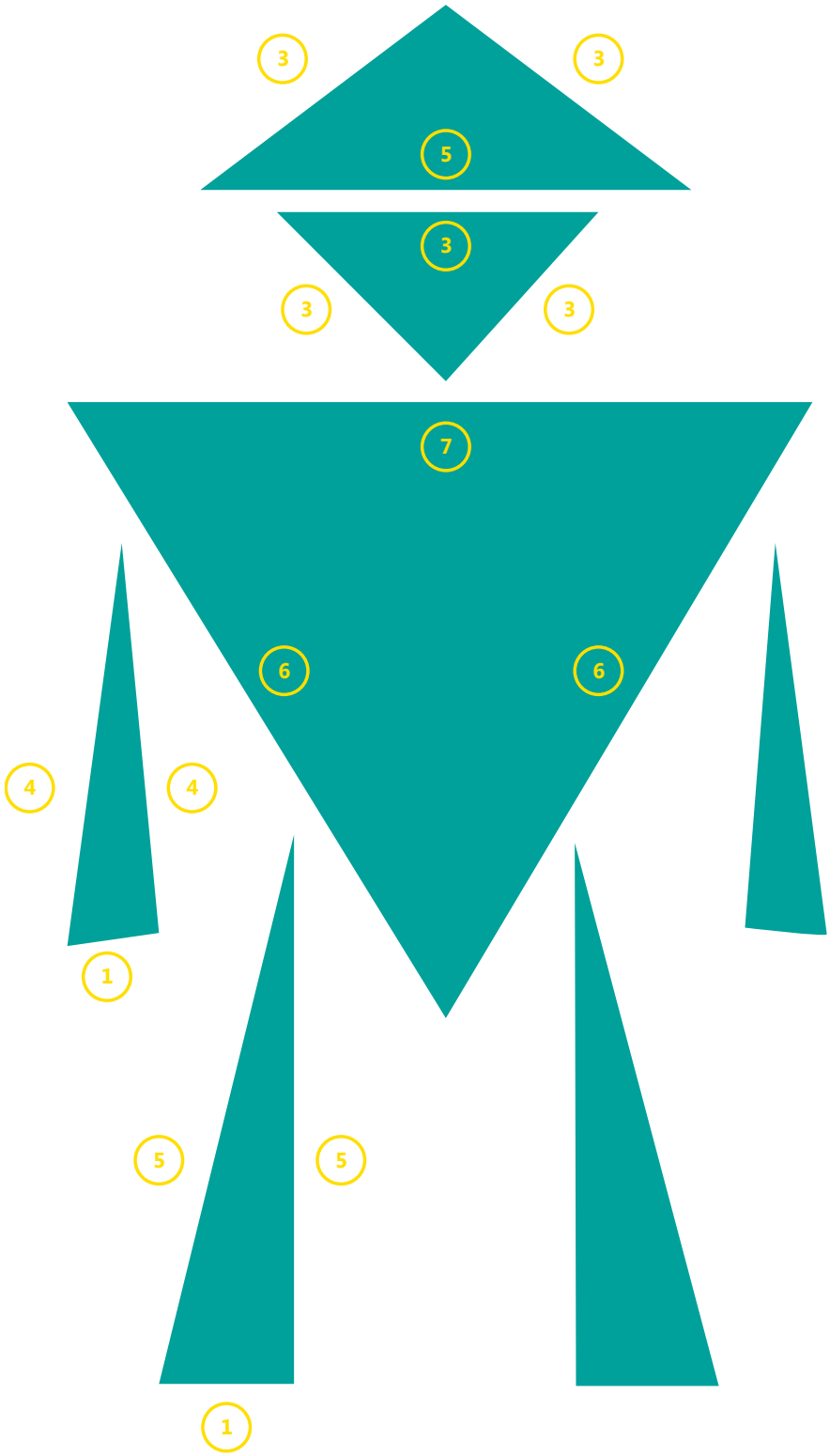

Oblicz obwody trójkątów, z których składa się obrazek. Długości boków trójkątów podane są w centymetrach.

Obwód trójkąta tworzącego czapkę:

Obwód trójkąta tworzącego głowę:

Obwód trójkąta tworzącego tułów:

Obwód trójkąta tworzącego rękę:

Obwód trójkąta tworzącego nogę: