Scenariusz nr 58

Karta pracy 1a

1.

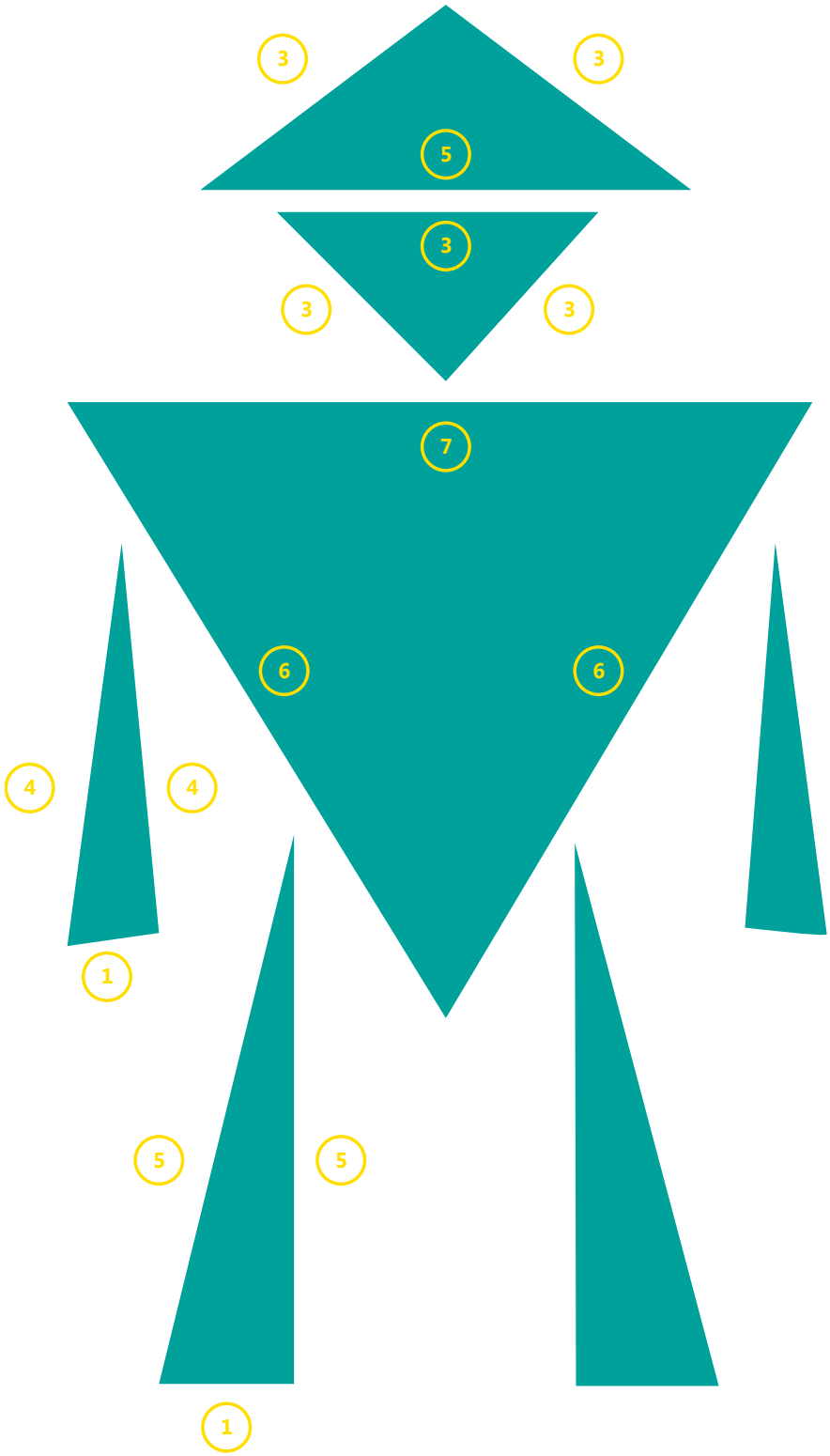

Oblicz obwody podanych trójkątów a następnie:

Obwód trójkąta tworzącego czapkę pomniejsz o 4 cm:

Obwód trójkąta tworzącego głowę powiększ 3 razy:

Obwód trójkąta tworzącego tułów powiększ o 7 cm:

Obwód trójkąta tworzącego rękę pomniejsz 3 razy:

Obwód trójkąta tworzącego nogę powiększ o 10 cm: