Polecenie: Rozwiąż zadanie, uzupełnij rysunek i zapisz obliczenia.

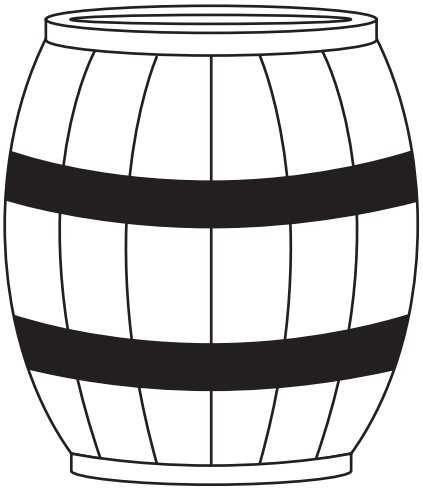

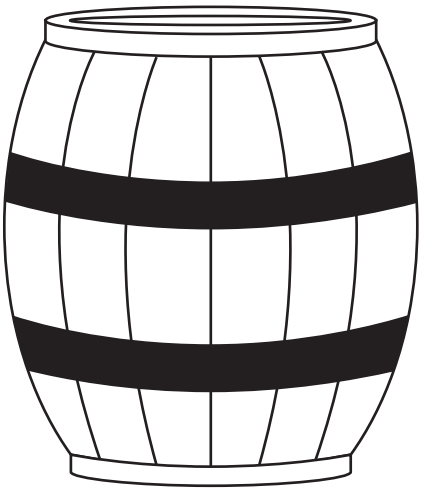

Złota kaczka ma 10 dukatów i musi je ukryć w 2 beczkach. W każdej beczce musi być ich tyle samo. Jak kaczka może podzielić pieniądze?

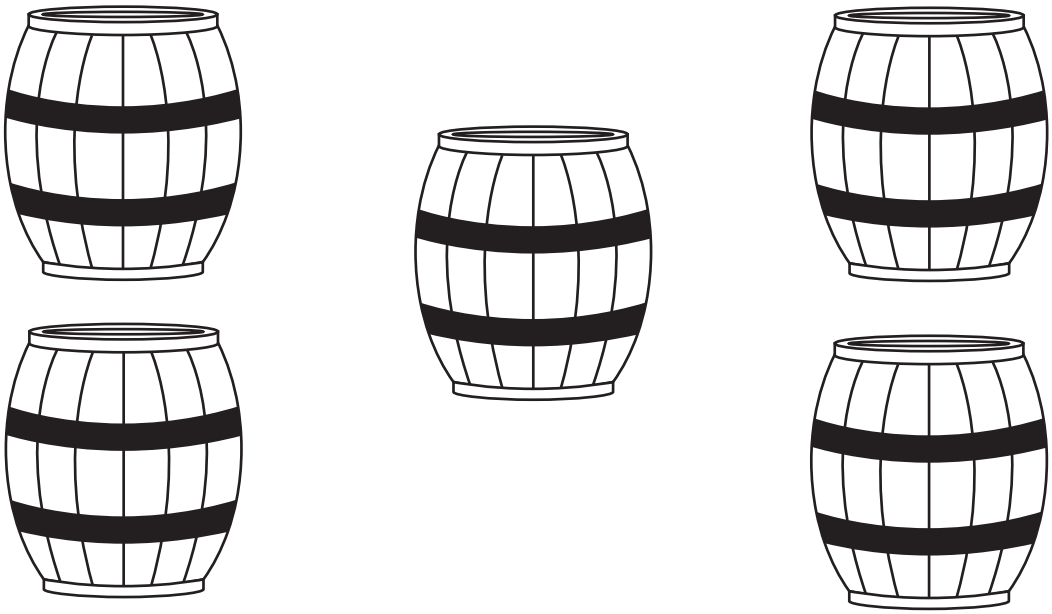

Złota kaczka ma 10 dukatów i musi je ukryć w 5 beczkach. W każdej beczce musi być ich tyle samo. Jak kaczka może podzielić pieniądze?

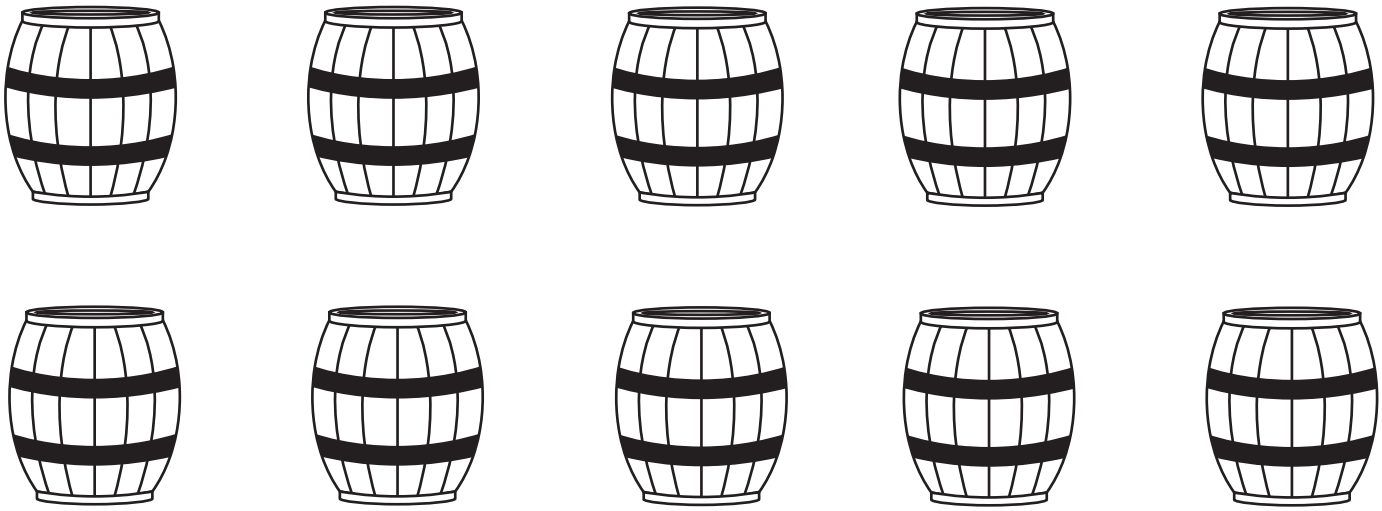

Złota kaczka ma 10 dukatów i musi je ukryć w 10 beczkach. W każdej beczce musi być ich tyle samo. Jak kaczka może podzielić pieniądze?