Scenariusz zajęć nr 35

Karta pracy nr 1

Polecenie 1: Oto oferta sklepu z pokarmem dla zwierząt.
Sprawdź ceny odpowiednich produktów i uzupełnij działania.

DLA KOGO?	RODZAJ PRODUKTU	CENA
ŻÓŁWIE 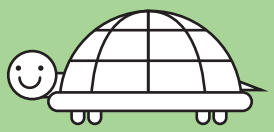	KARMA	13 ZŁ
	WAPNO	3 ZŁ
RYBKI 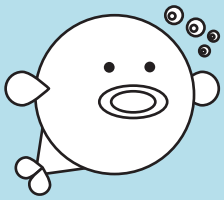	POKARM SUSZONY	11 ZŁ
	POKARM Z MINERAŁAMI	19 ZŁ
CHOMIKI 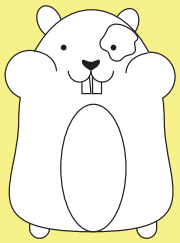	KOLBA	4 ZŁ
	KOSTKA WAPIENNA	2 ZŁ
	POKARM PODSTAWOWY	8 ZŁ

1. Marek zamówił dla swojego żółwia oba produkty. Ile zapłaci za te zakupy?

Odp.: Marek zapłacił za zakupy ☐ zł.

2. Dominika hoduje chomika i rybki. Zamówiła pokarm podstawowy i pokarm z minerałami. Dała sprzedawczyni 50 zł. Ile reszty powinna otrzymać?

Odp.: Dominika powinna otrzymać ☐ zł reszty.

Polecenie 3:

Oblicz, ile czasu upłynie:

Od 1:00 do 7:00 upłynie ☐ **godzin.**

Od 6:00 do 12:00 upłynie ☐ **godzin.**

Od 3:00 do 11:00 upłynie ☐ **godzin.**

Od 5:00 do 10:00 upłynie ☐ **godzin.**

Polecenie 2:

Dorysuj wskazówki na zegarach tak, aby wskazywały podane godziny karmienia zwierząt.

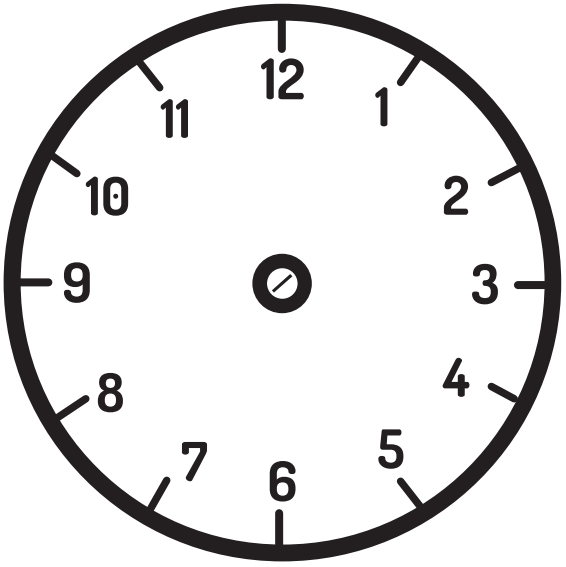

Łukasz karmi kanarki
o godzinie siódmej rano.

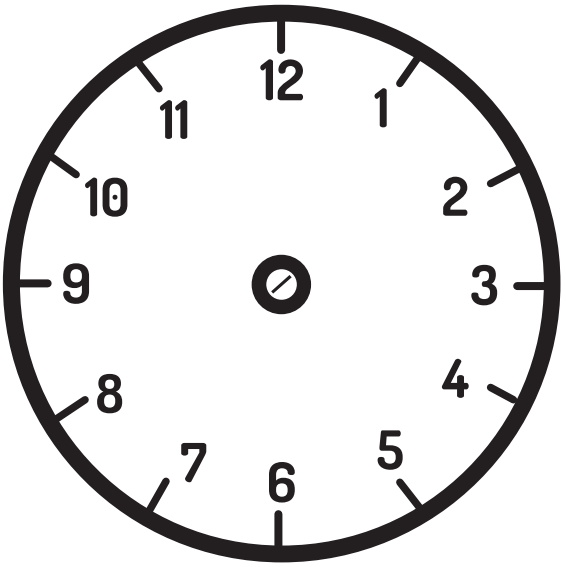

Marek karmi żółwia
o godzinie drugiej po południu.

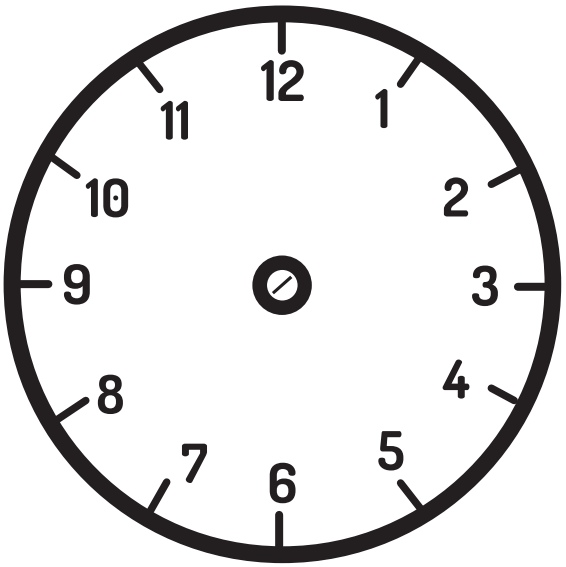

Dominika karmi chomika
o godzinie dziesiątej rano.

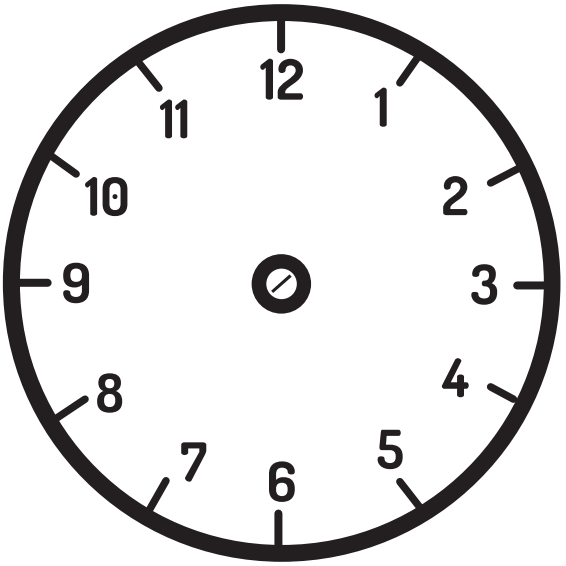

Kamil karmi rybki
o godzinie piątej po południu.