Scenariusz nr 73

Polecenie: wykonaj działania matematyczne i zapisz odpowiedź:

1.

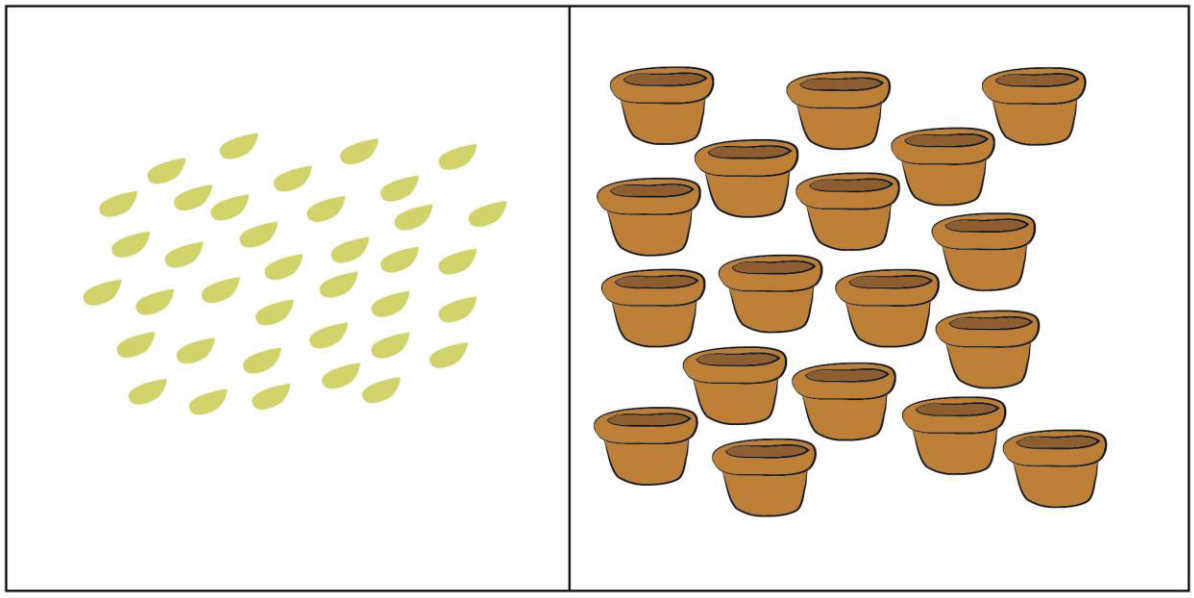

Kasia chce zrobić ogródek na parapecie. Ma 34 nasionka mięty i tylko 18 doniczek. Do każdej doniczki Kasia planuje włożyć jedno nasionko. Ile doniczek jeszcze musi dokupić Kasia?

DODAJ

_____

_____

_____

2.

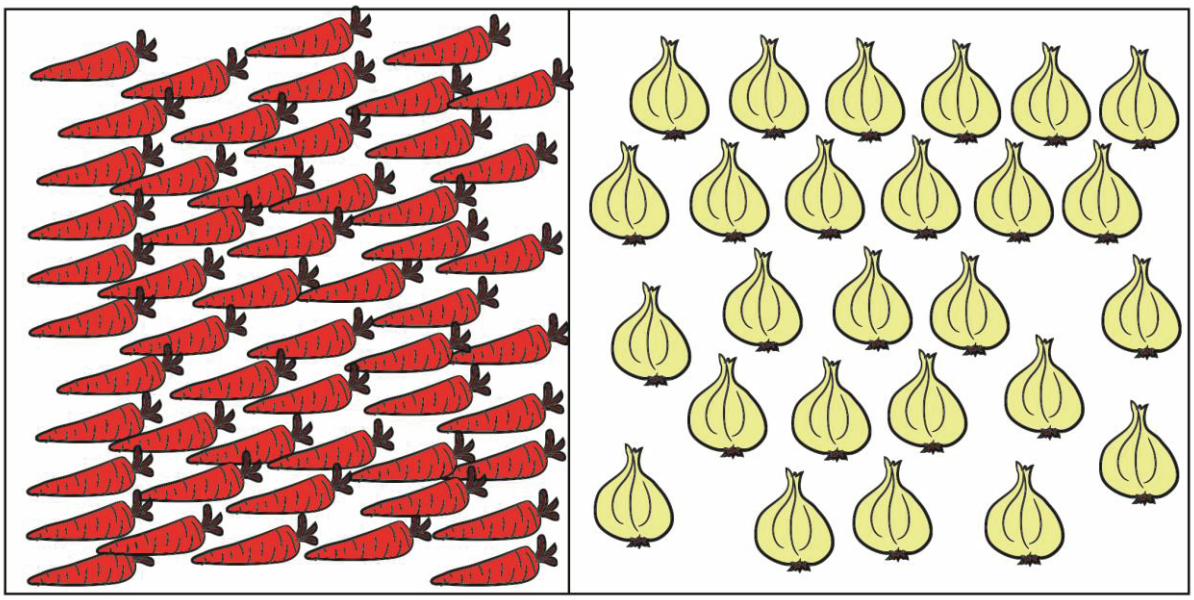

W ogrodzie rosną 54 marchewki i 26 cebul. Ile jest razem marchewek i cebul?

DODAJ

3.

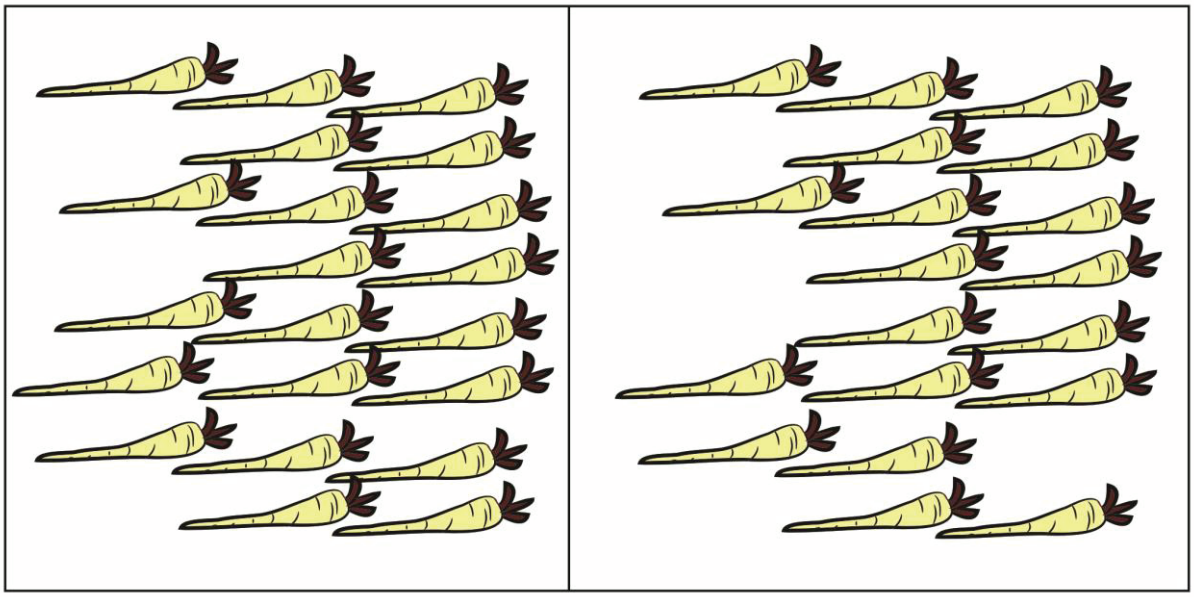

Ogrodnik zerwał 21 pietruszek. W ogrodzie zostało 19 pietruszek. Ile pietruszek było na początku?

ODEJMIJ

_____

_____

_____

4.

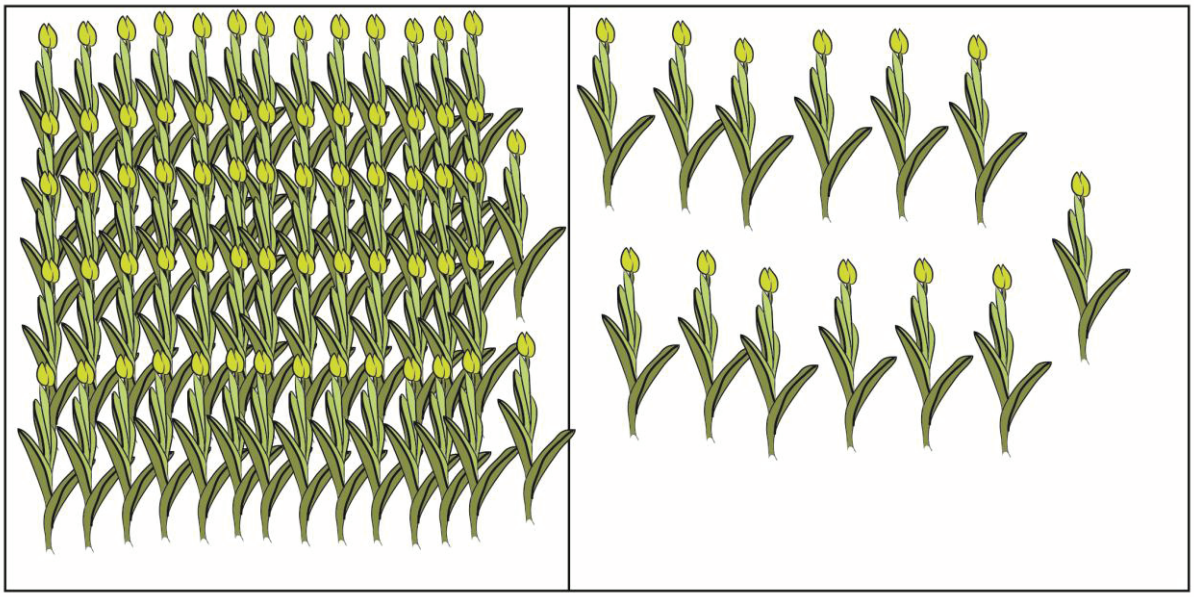

Na straganie było 67 tulipanów. Kuba kupił mamie na urodziny 13 z nich. Ile tulipanów zostało?

ODEJMIJ