Karta pracy: Obliczanie obwodów figur geometrycznych (kwadratu, prostokąta, trójkąta)

1. Narysuj figury geometryczne według instrukcji.

- prostokąt - 4 cm, 2 cm
- kwadrat - 6 cm
- trójkąt - 5 cm, 6 cm, 8 cm
- czworokąt 2 cm, 2 cm, 1 cm, 4 cm

2.

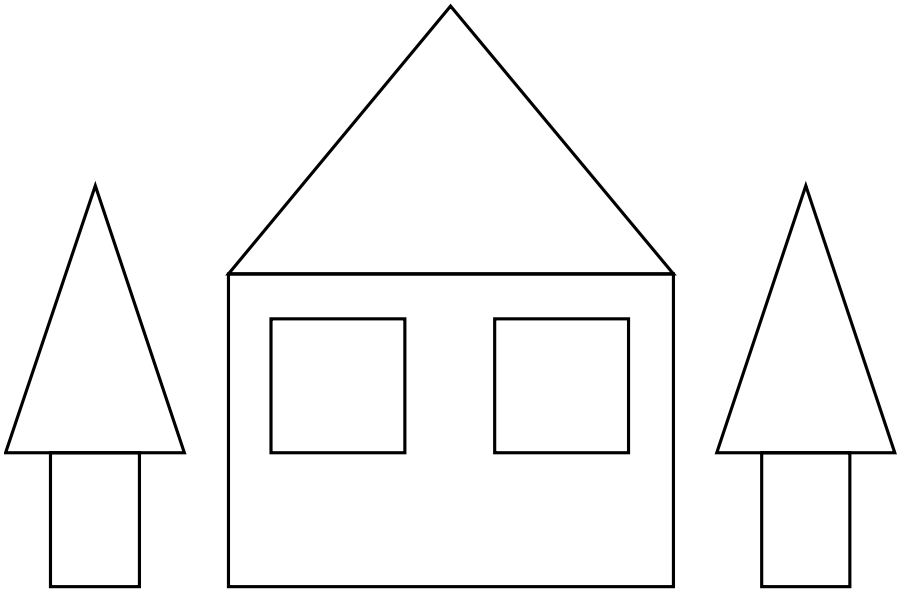

Jakie figury znajdują się na ilustracji? Pokoloruj obrazek i oblicz obwody tych figur.

3.

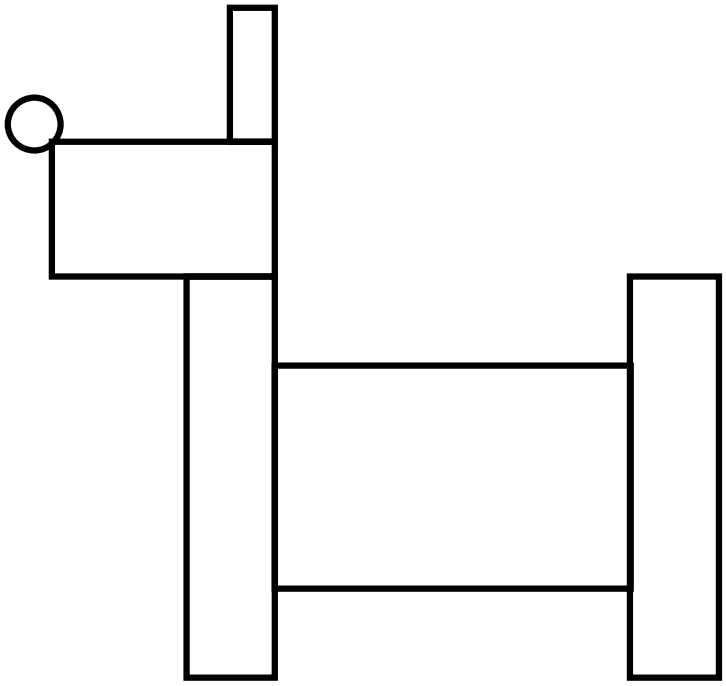

Pokoloruj obrazek według instrukcji. Oblicz obwody figur, jakie znajdują się na ilustracji.