Liczba 0

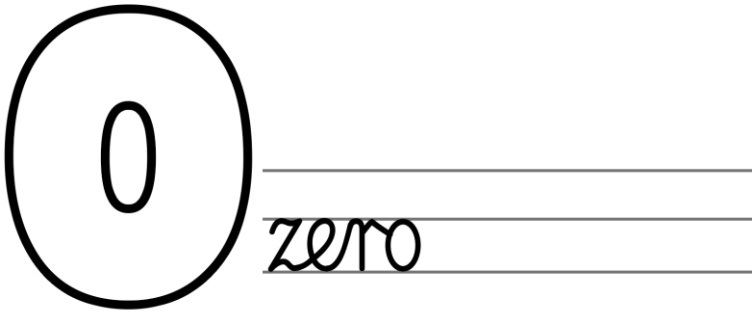

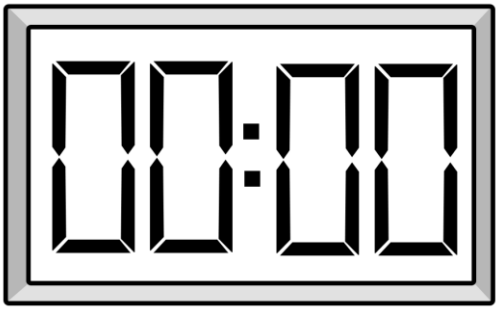

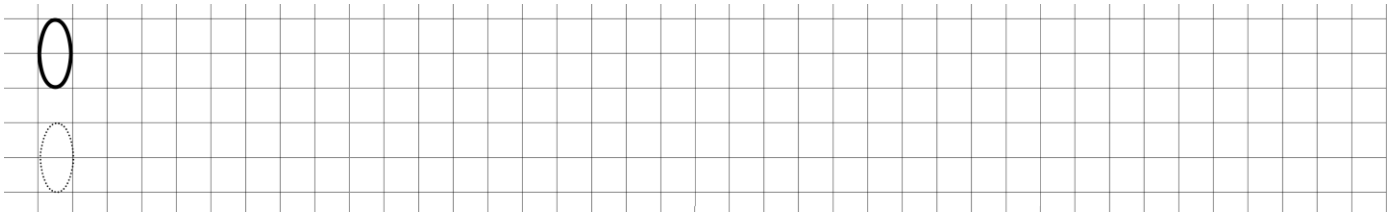

1.

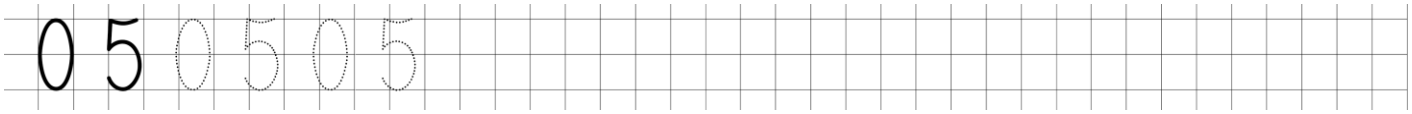

Dokończ zgodnie z regułą.

2.

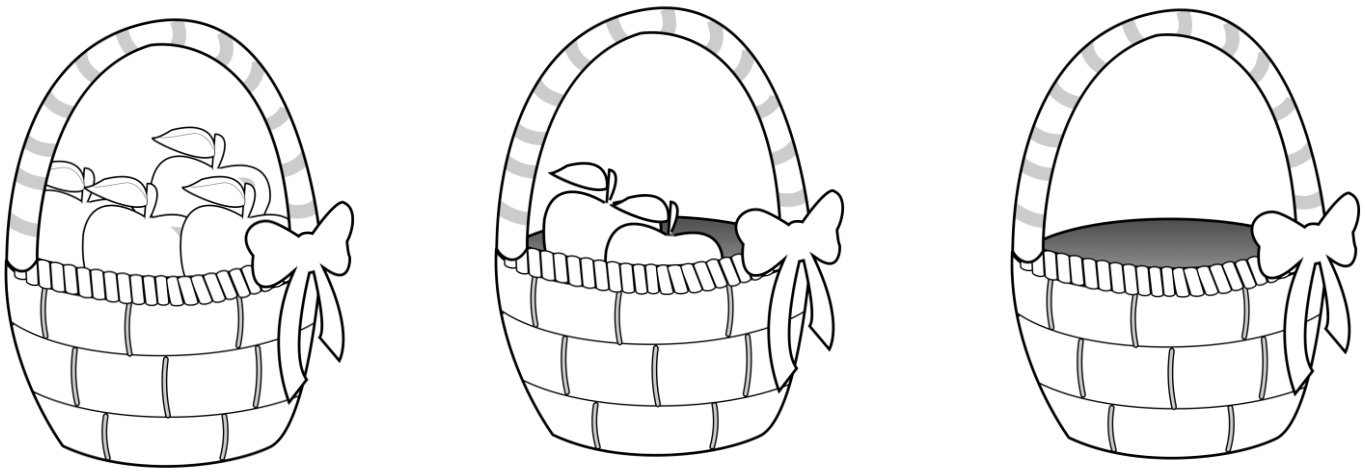

Policz jabłka w każdym koszyku i napisz w kratkach ile ich jest.

KAPITAŁ LUDZKI
NARODOWA STRATEGIA SPÓJNOŚCI
EuroForum
ORE Ośrodek Rozwoju Edukacji
UNIA EUROPEJSKA
EUROPEJSKI FUNDUSZ SPOŁECZNY

Projekt współfinansowany przez Unię Europejską w ramach Europejskiego Funduszu Społecznego

3.

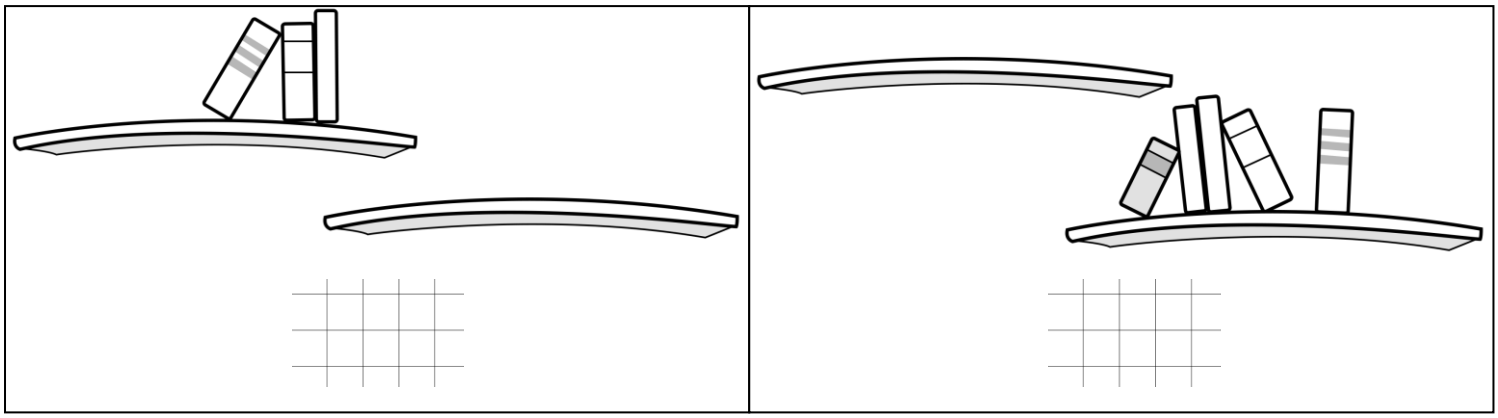

Policz książki na obu półkach i napisz w kratkach ile ich jest.

4.

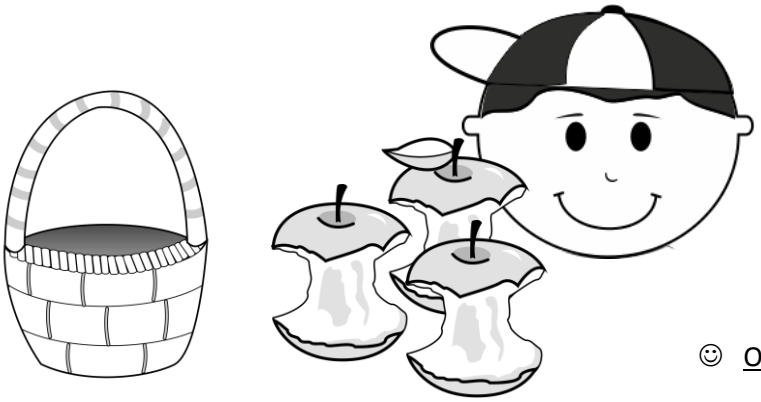

W koszyku były 3 jabłka. Alek zjadł 3 jabłka. Ile jabłek zostało? Napisz działanie, rozwiąż i uzupełnij odpowiedź.

☺ Odpowiedź: Zostało _____ jabłek.

☺

5.

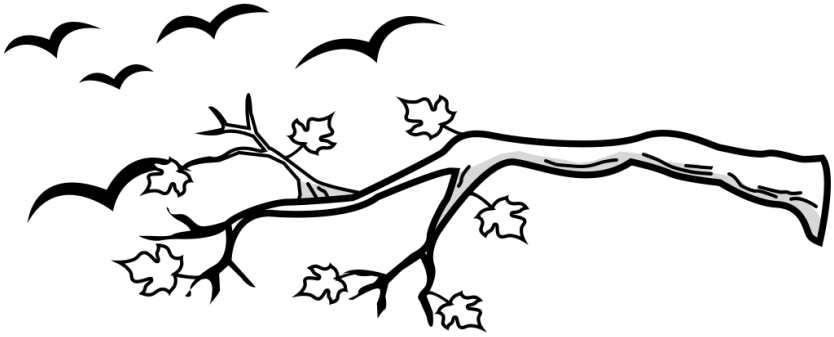

Na gałęzi siedziało 5 ptaków. Nagle odleciało 5 ptaków. Ile ptaków pozostało na gałęzi? Napisz działanie, rozwiąż i uzupełnij odpowiedź.

☺ Odpowiedź: Na gałęzi zostało _____ ptaków.

KAPITAŁ LUDZKI NARODOWA STRATEGIA SPÓJNOŚCI
EuroForum
ORE Ośrodek Rozwoju Edukacji
UNIA EUROPEJSKA EUROPEJSKI FUNDUSZ SPOŁECZNY

Projekt współfinansowany przez Unię Europejską w ramach Europejskiego Funduszu Społecznego