1.

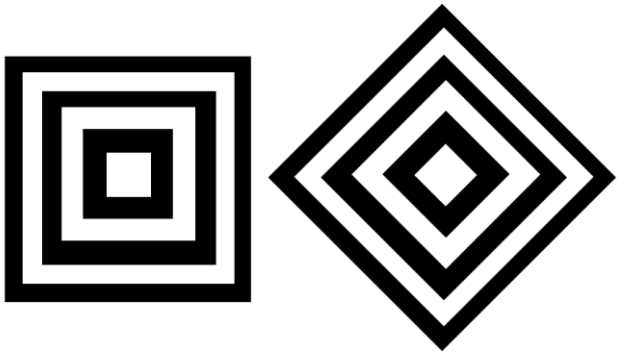

Odpowiedz na pytania.

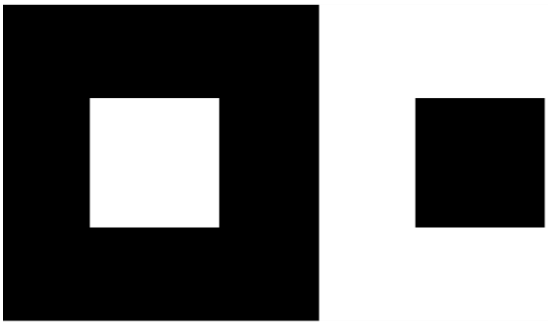

Który kwadrat jest większy?

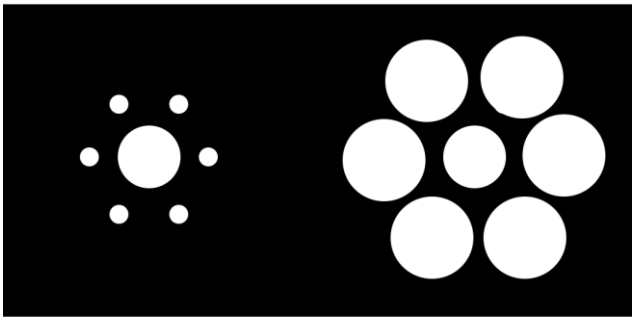

Który kwadrat jest większy - biały czy czarny?

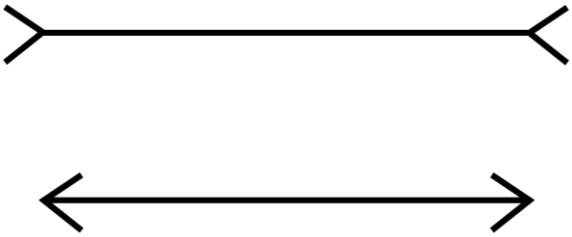

Który środek kwiatka jest większy?

Która linia jest dłuższa?

2. Zapisz obserwacje i porozmawiaj z nauczycielem na ich temat.

KAPITAŁ LUDZKI NARODOWA STRATEGIA SPÓJNOŚCI
EuroForum
ORE Ośrodek Rozwoju Edukacji
UNIA EUROPEJSKA EUROPEJSKI FUNDUSZ SPOŁECZNY

Projekt współfinansowany przez Unię Europejską w ramach Europejskiego Funduszu Społecznego